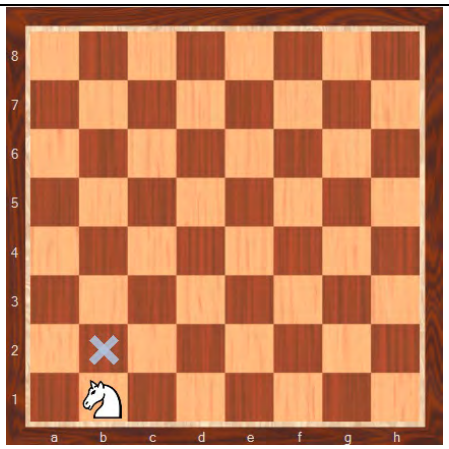

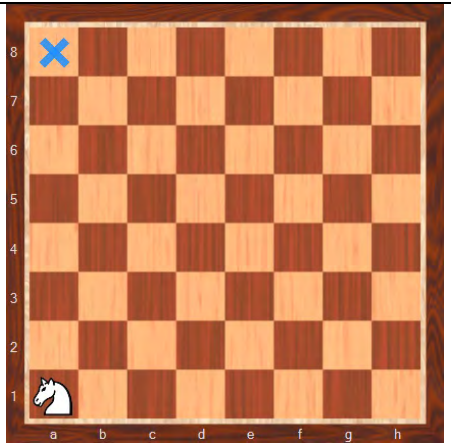

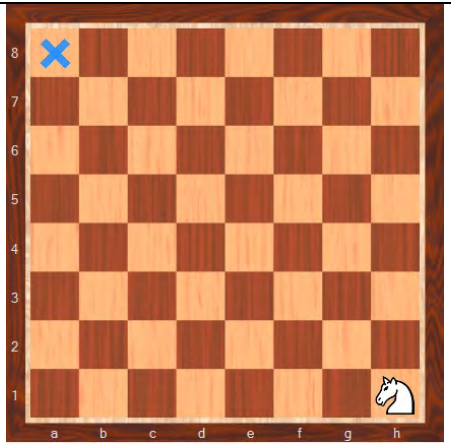

Hoeveel zetten heeft het paard nodig.
Ga in zo min mogelijk zetten naar het veld met kruisje.

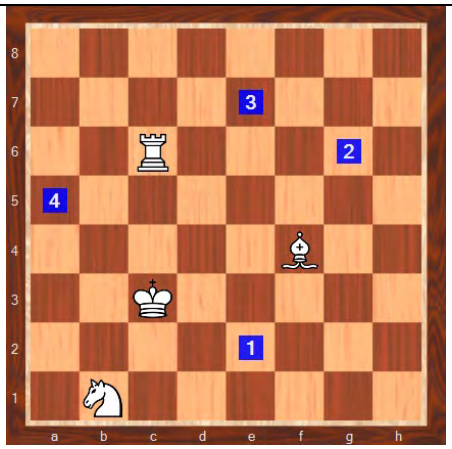

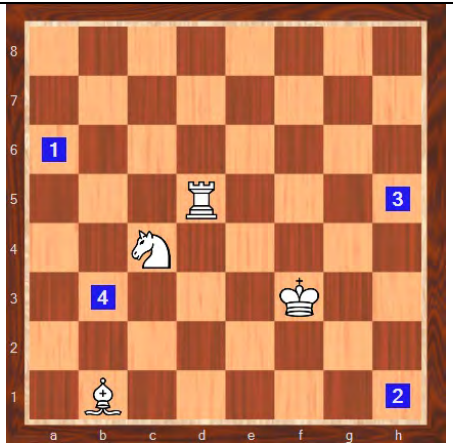

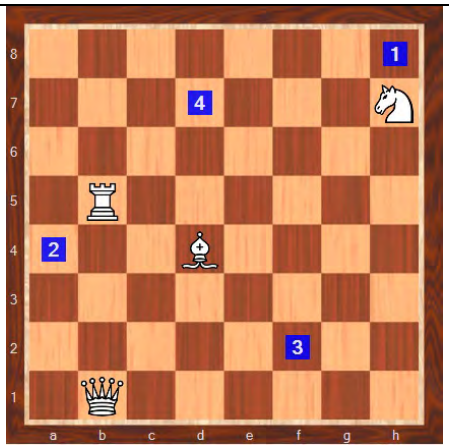

Hoeveel zetten zijn nodig om via 1, 2, 3 naar 4 te gaan.
Ga in zo min mogelijk zetten naar het 4e veld.

Samenwerking van 2 stukken. Elk stuk kijkt naar een aantal velden. Je moet die velden aankruisen waarna beide stukken in één zet kunnen worden gespeeld. Met andere woorden: welke velden bestrijkt wit twee keer?

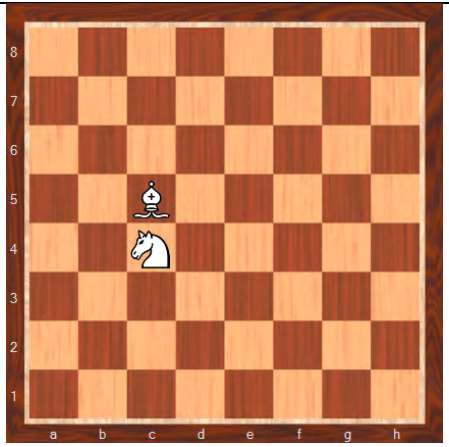

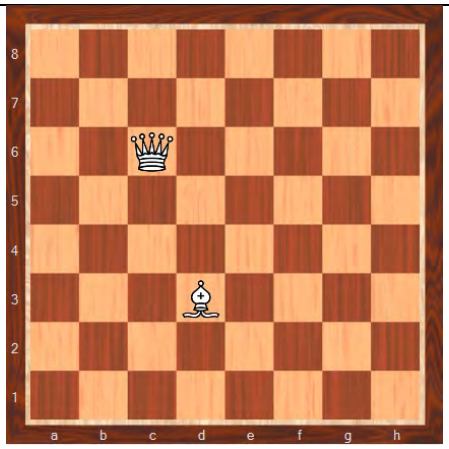

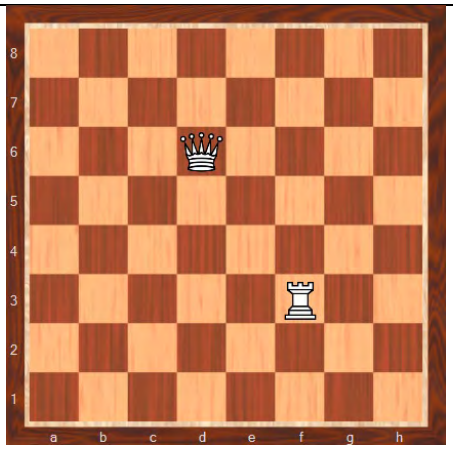

Breng in zo min mogelijk aantal zetten de stukken terug naar de beginstelling.

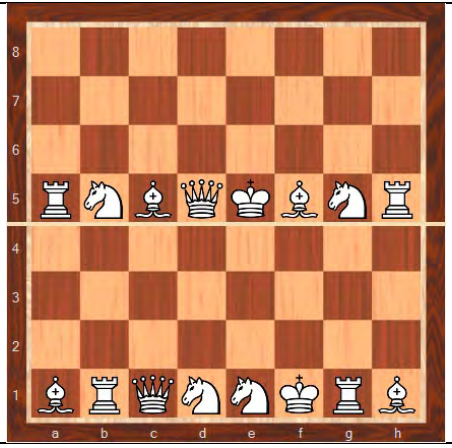

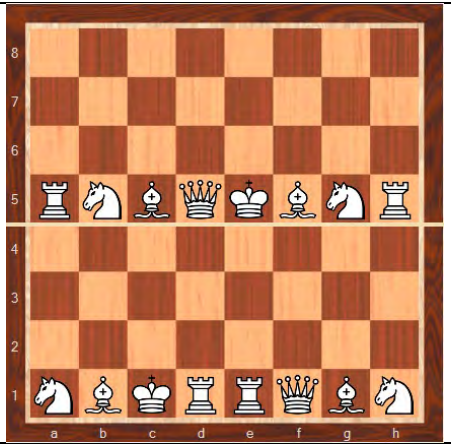

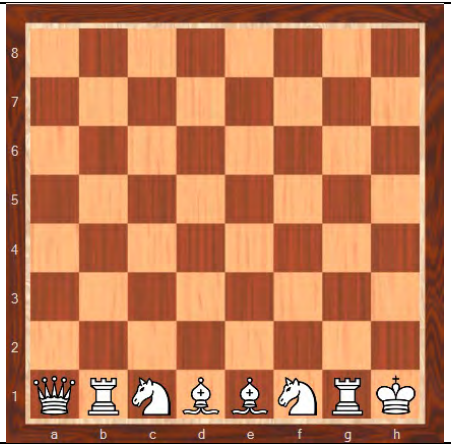